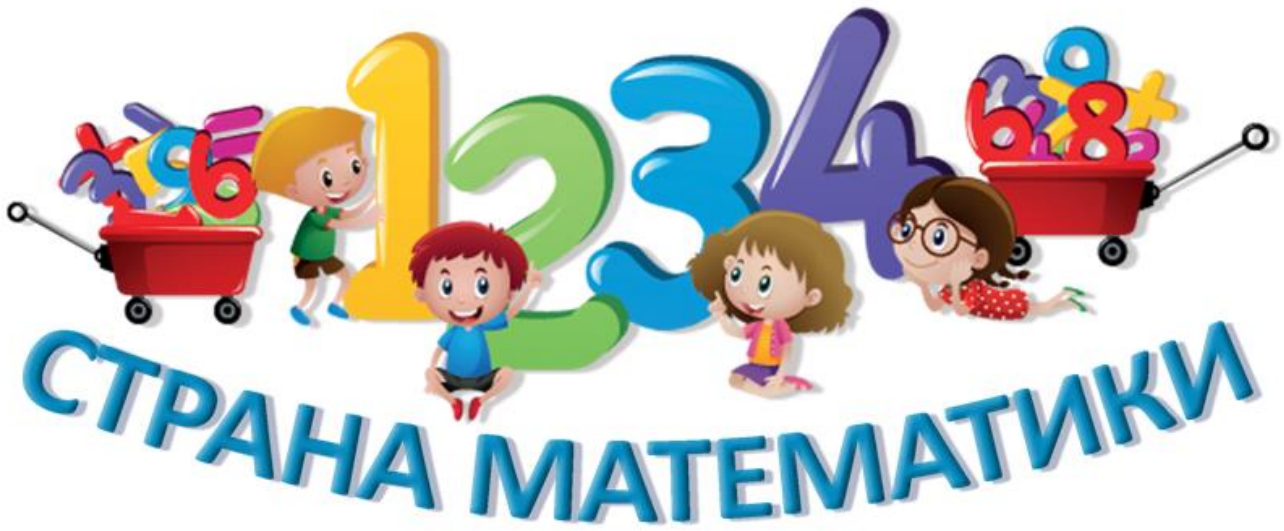

Сосчитай-ка

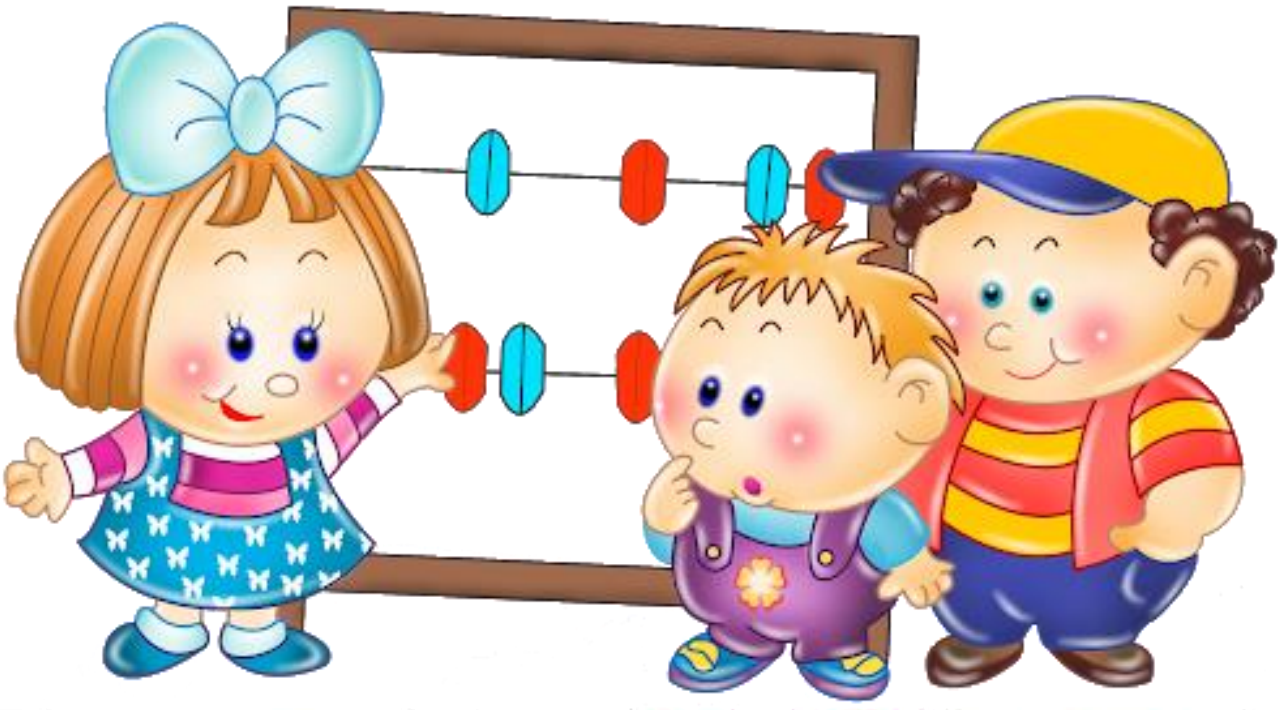

Посчитай предметы в каждой группе.
Подбери соответствующие числа.

0

1

2

3

4

5

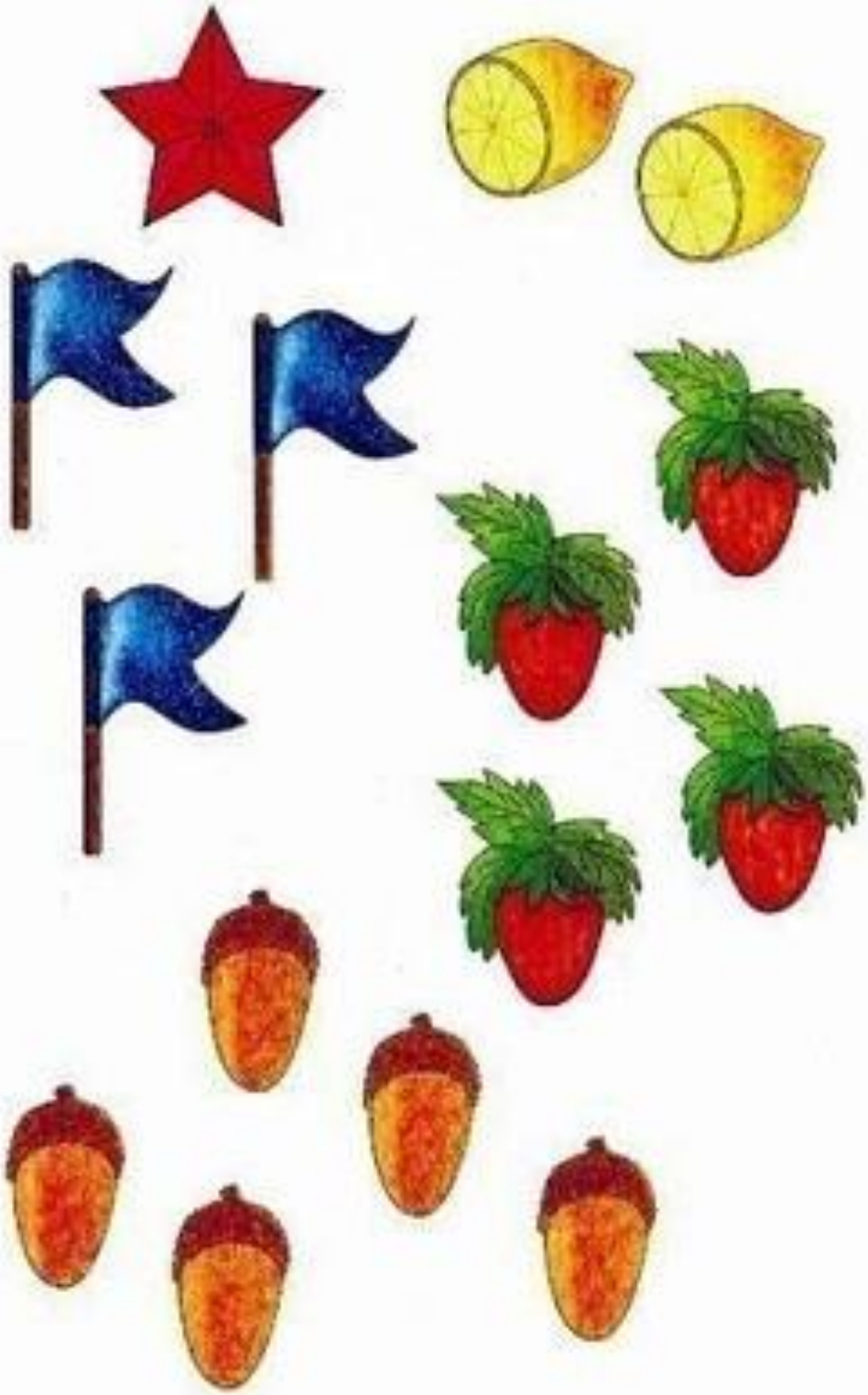

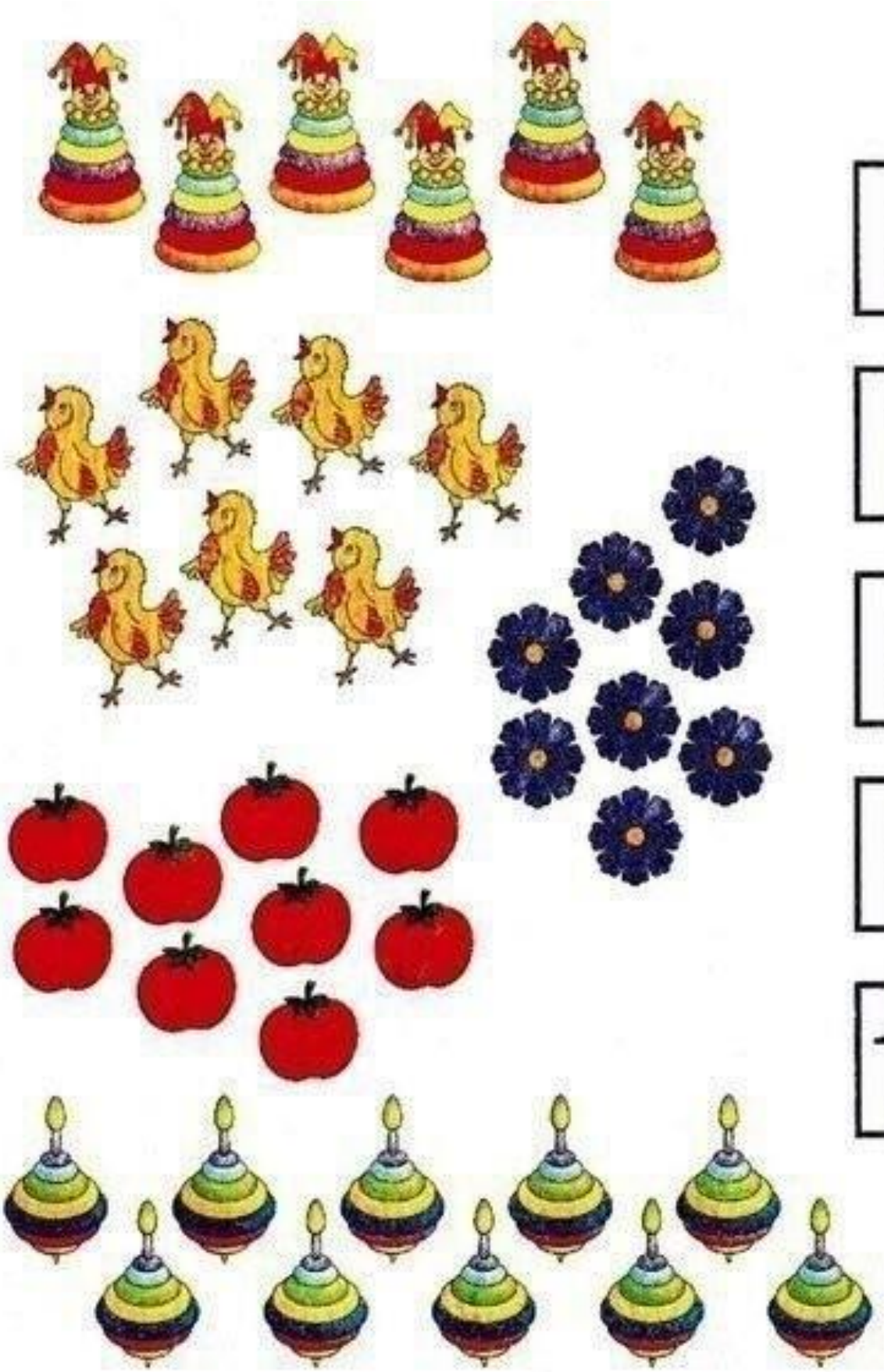

6

7

8

9

10

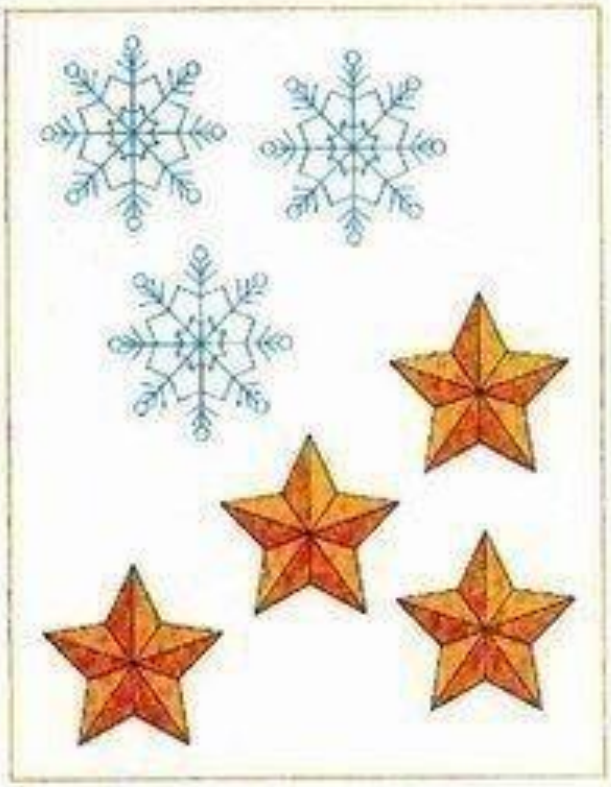

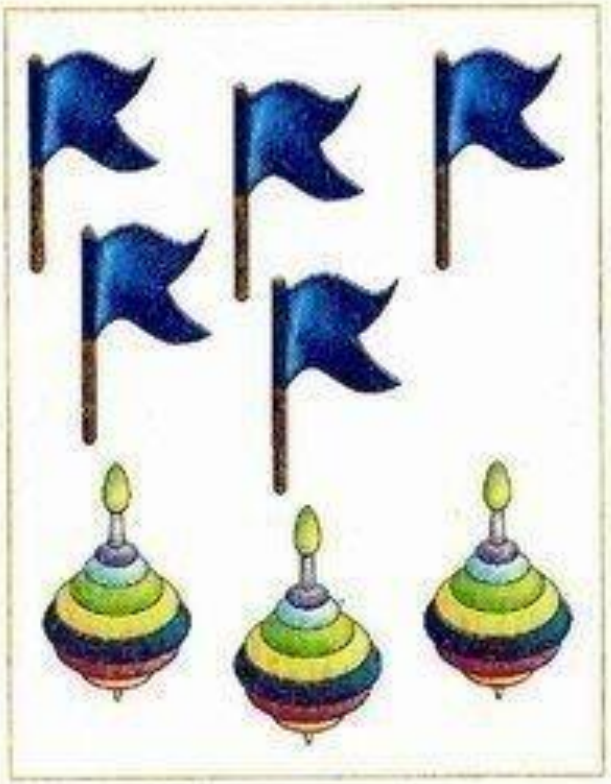

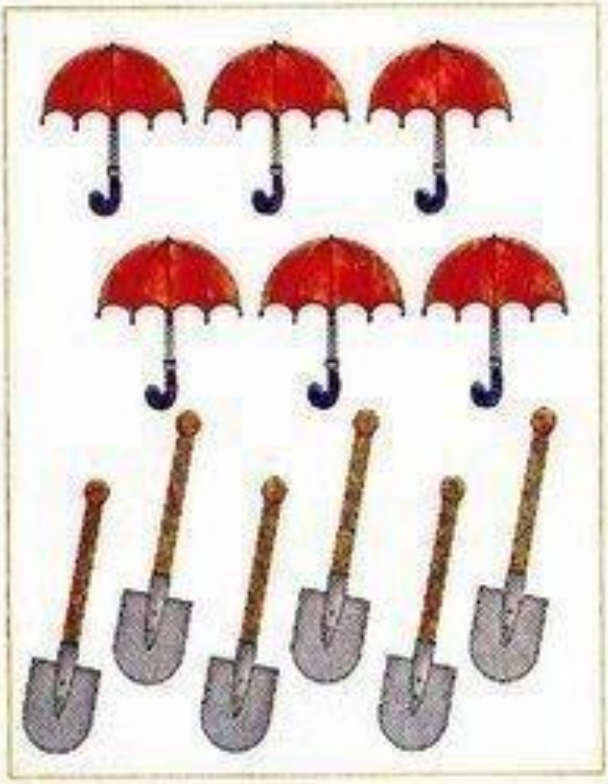

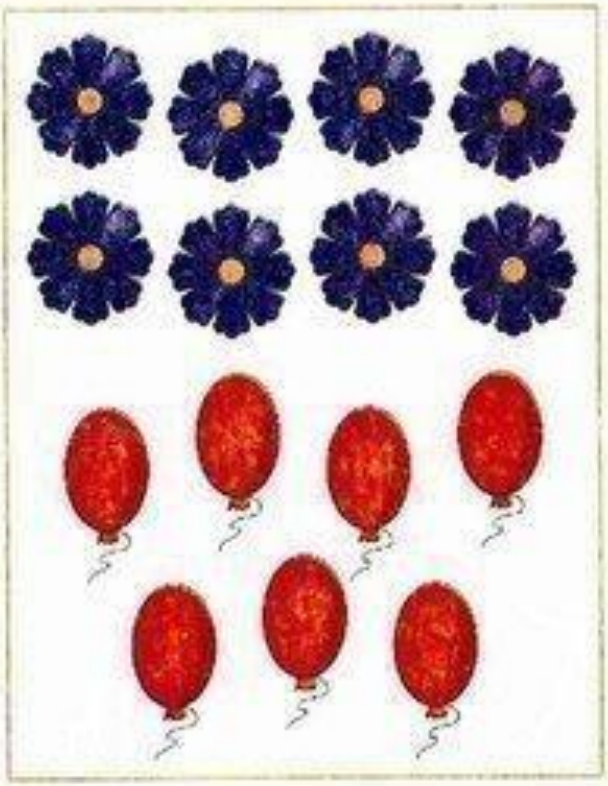

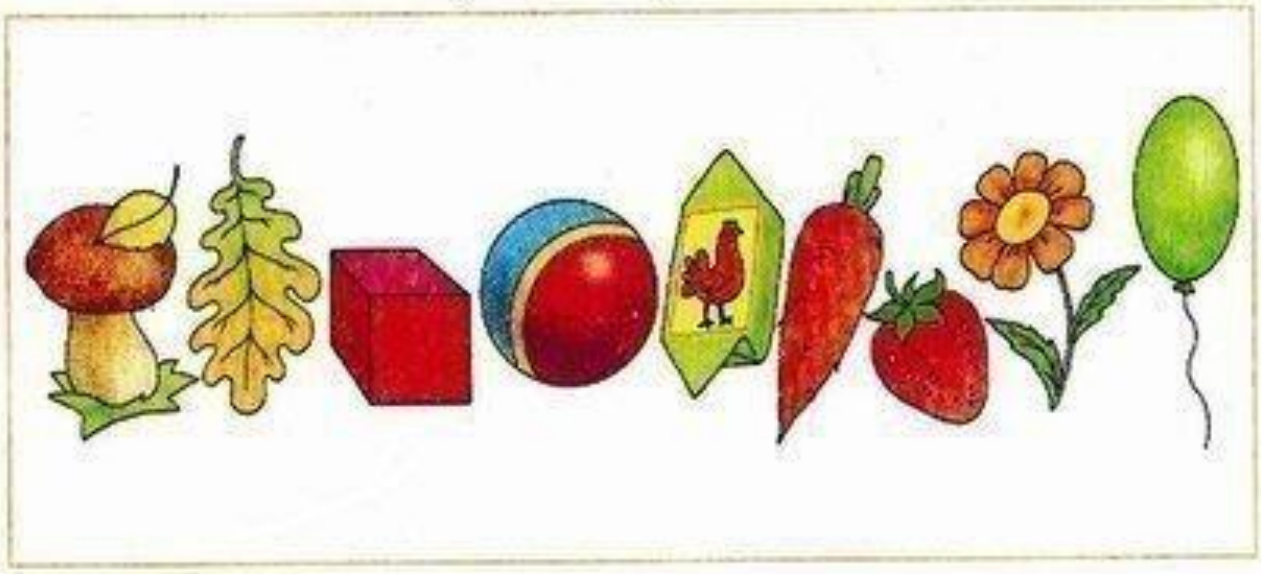

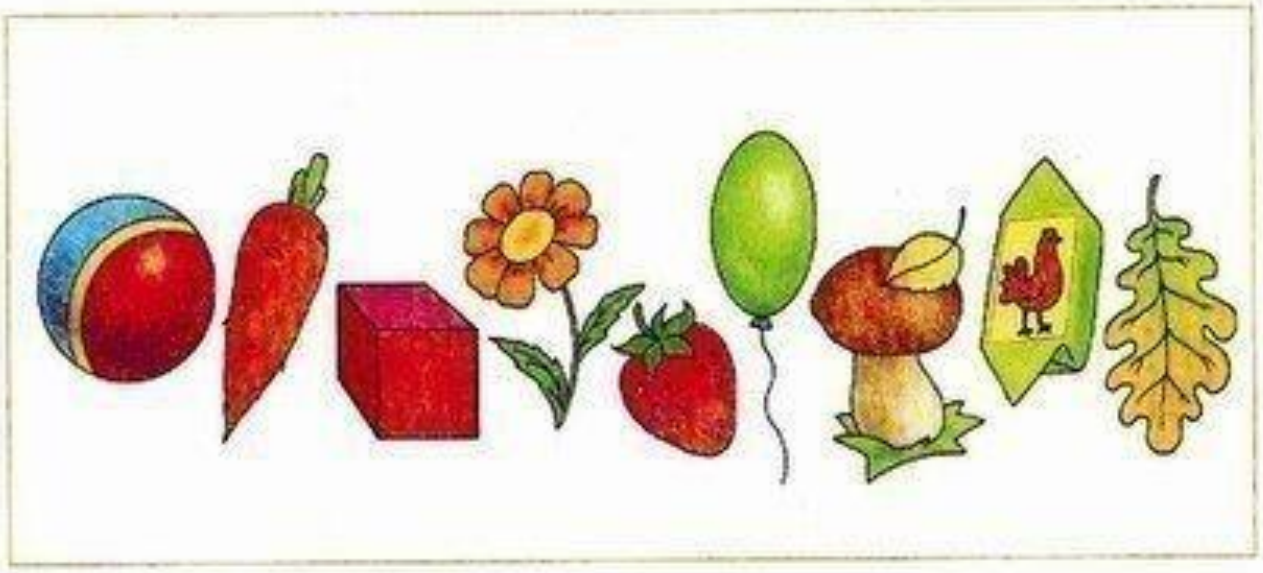

Посчитай, сколько предметов в верхней и нижней рамочках. Какой по счёту мяч в каждом ряду? Какой гриб, конфета, шарик?

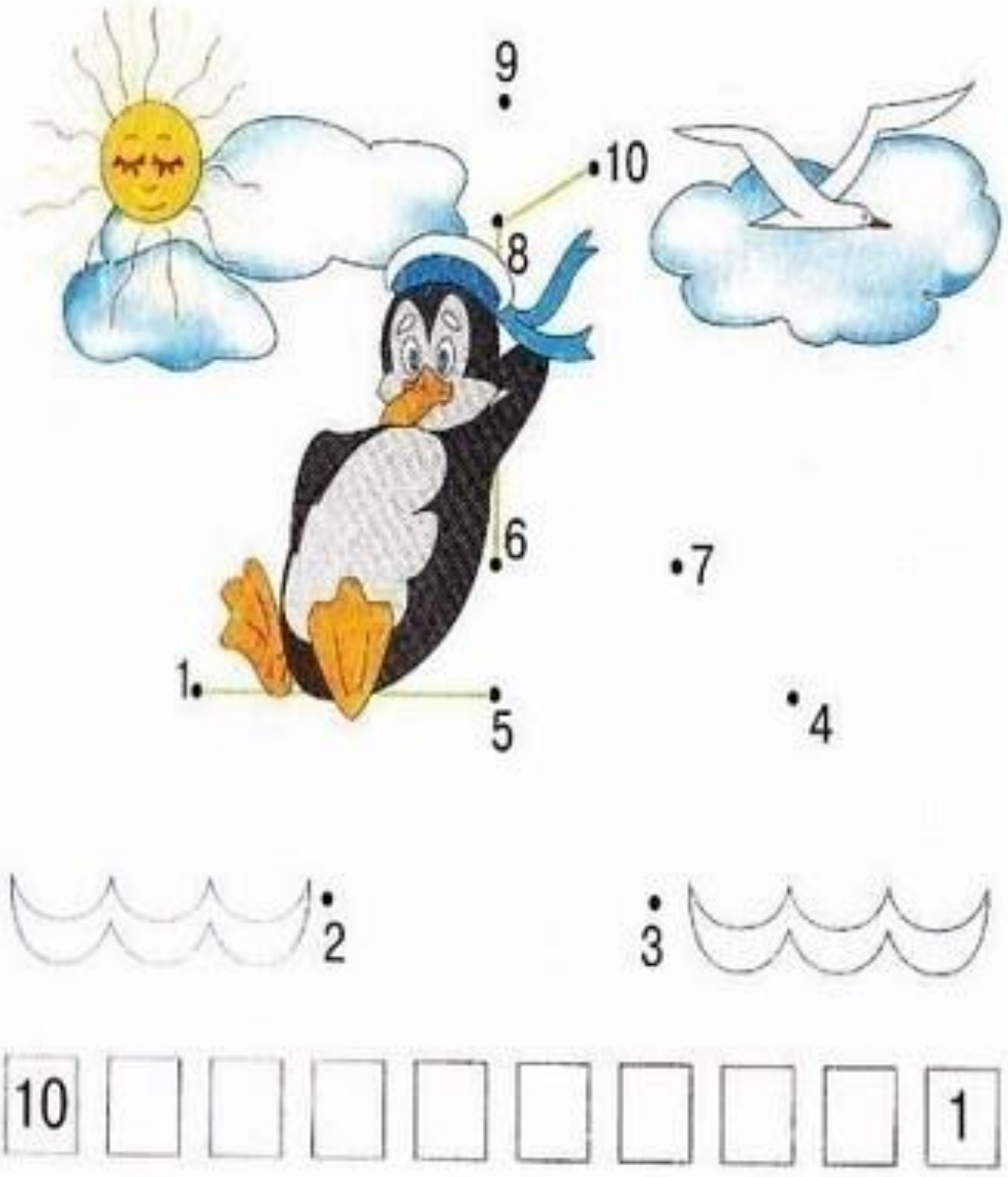

Посчитай от одного до десяти и соедини точки в правильной последовательности. В пустых квадратиках запиши цифры в обратном порядке.

10									1